＜場合の数＞ ～道順（解法２パターン）～

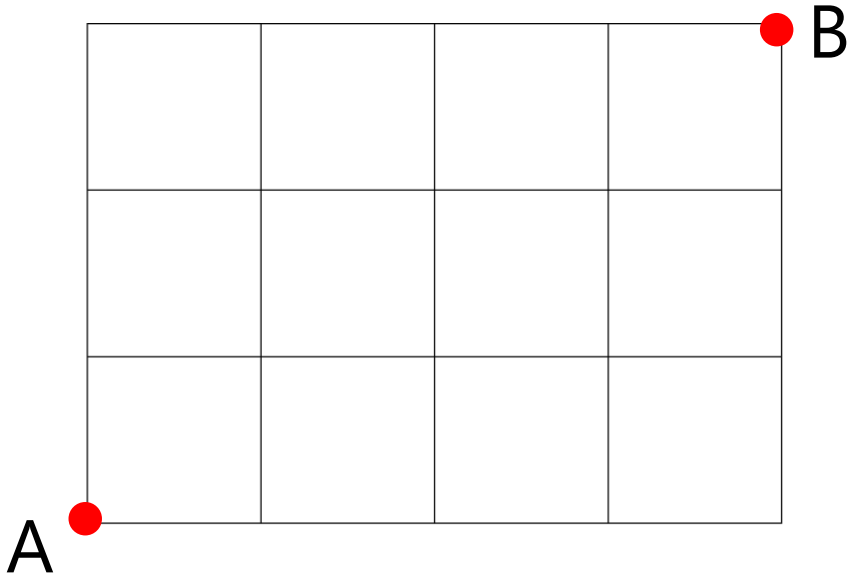

ＡからＢの最短距離は何通りでしょう。

＜場合の数＞ ～道順（解法２パターン）～

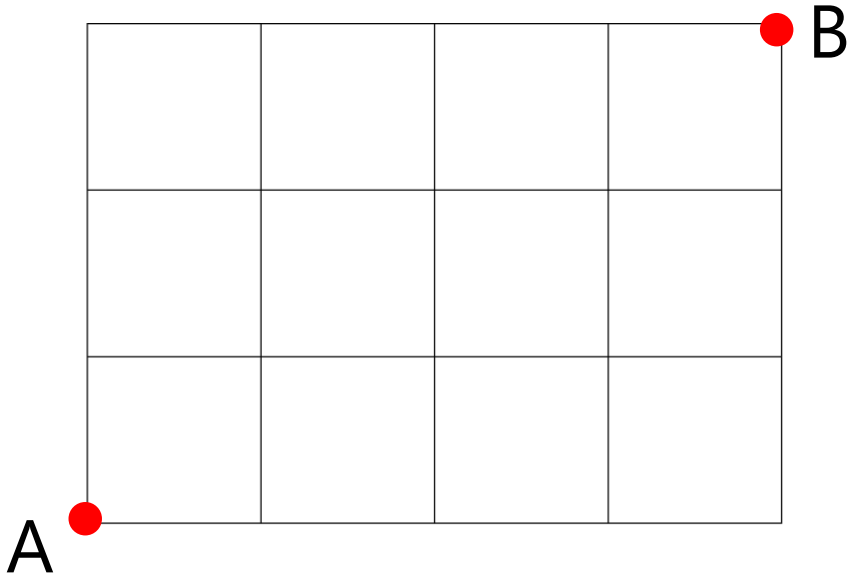

ＡからＢの最短距離は何通りでしょう。

解法１

解法２

＜場合の数＞ ～道順（解法２パターン）～

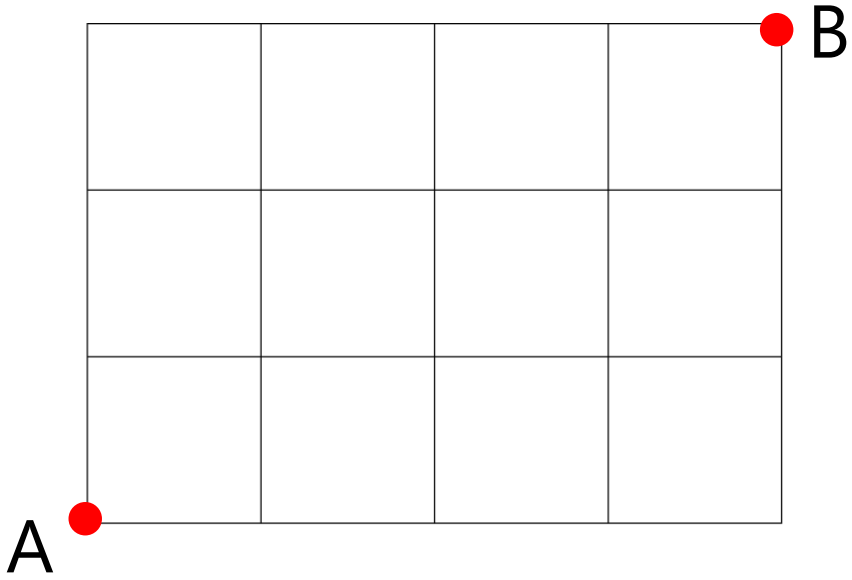

ＡからＢの最短距離は何通りでしょう。

解法１　書き込み式

解法２　コンビネーション

＜場合の数＞ ～道順（解法２パターン）～

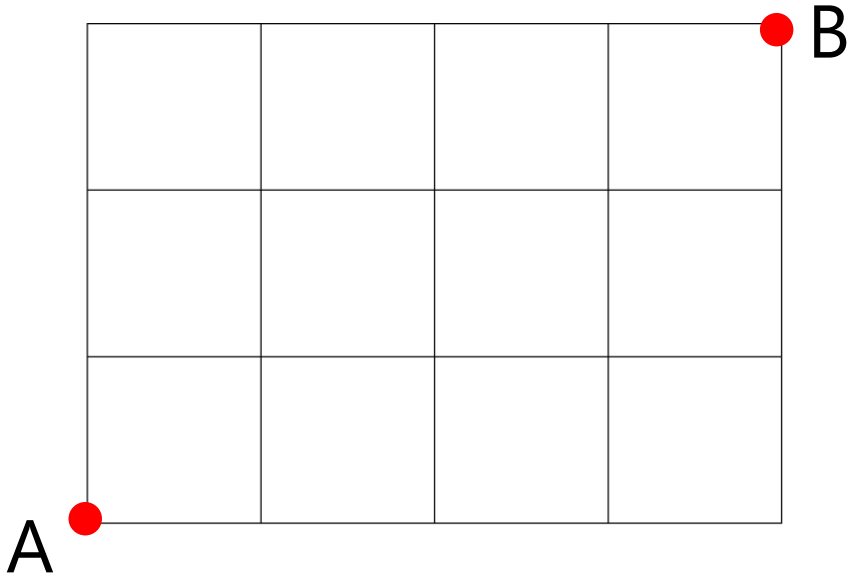

ＡからＢの最短距離は何通りでしょう。

解法１ 書き込み式

→複雑な場合

解法２ コンビネーション

→単純な場合

＜場合の数＞ ～道順（解法２パターン）～

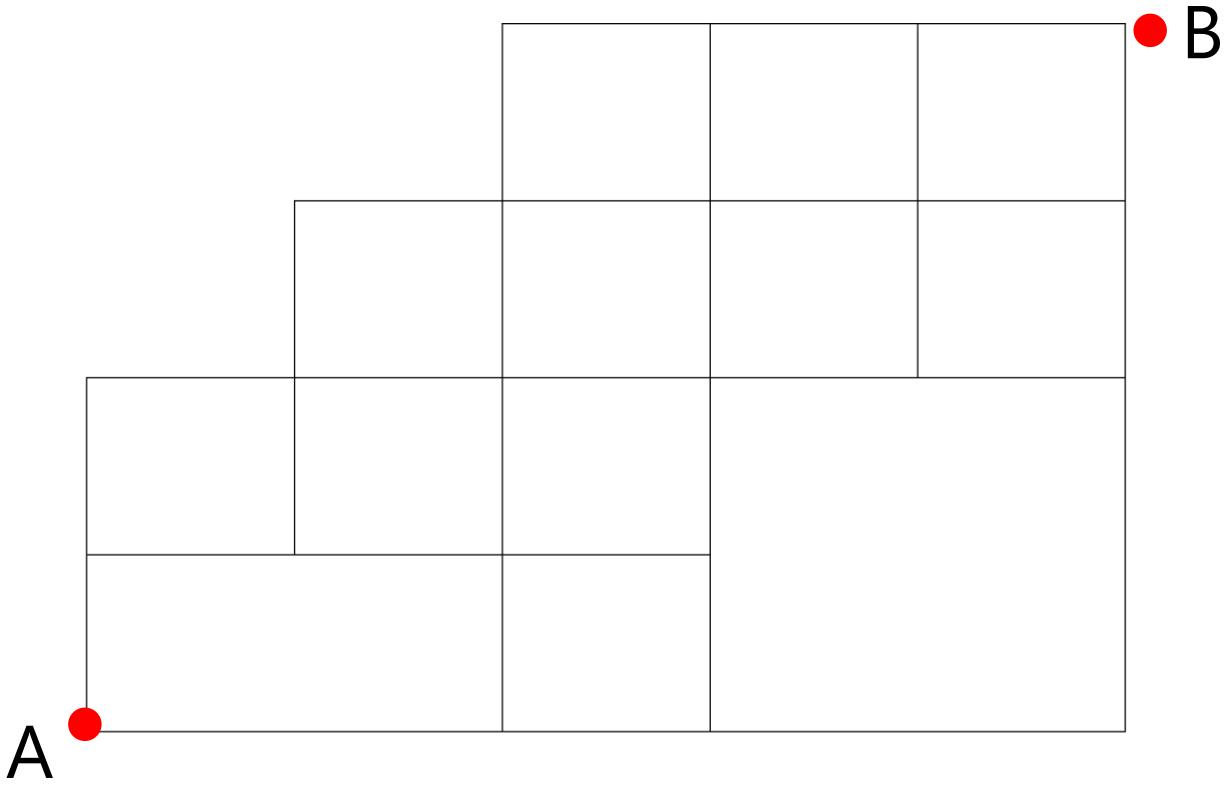

ＡからＢの最短距離は何通りでしょう。